HALLA EL CENTRO DE ESTA CIRCUNFERENCIA

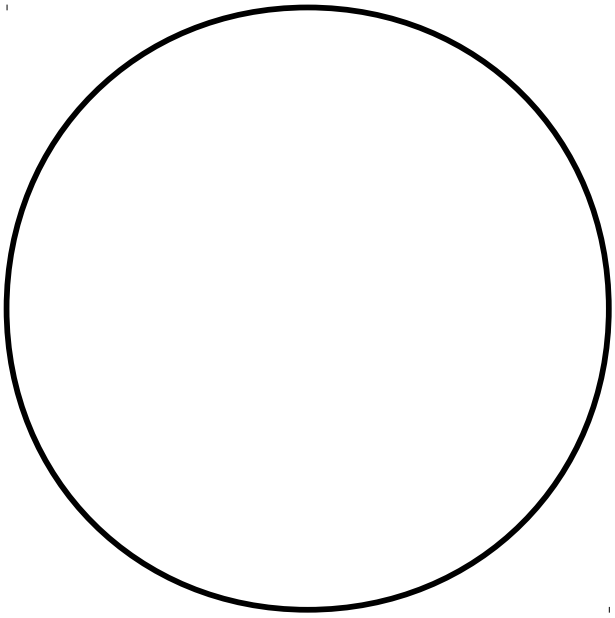

DIVIDE ESTA CIRCUNFERENCIA EN **6** PARTES IGUALES Y DIBUJA EL HEXÁGONO

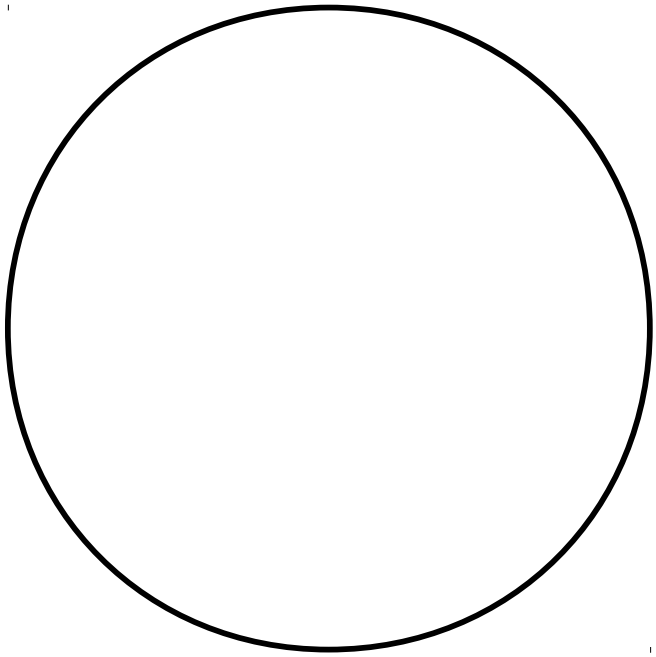

DIVIDE ESTA CIRCUNFERENCIA EN **8** PARTES IGUALES Y DIBUJA EL OCTÓGONO

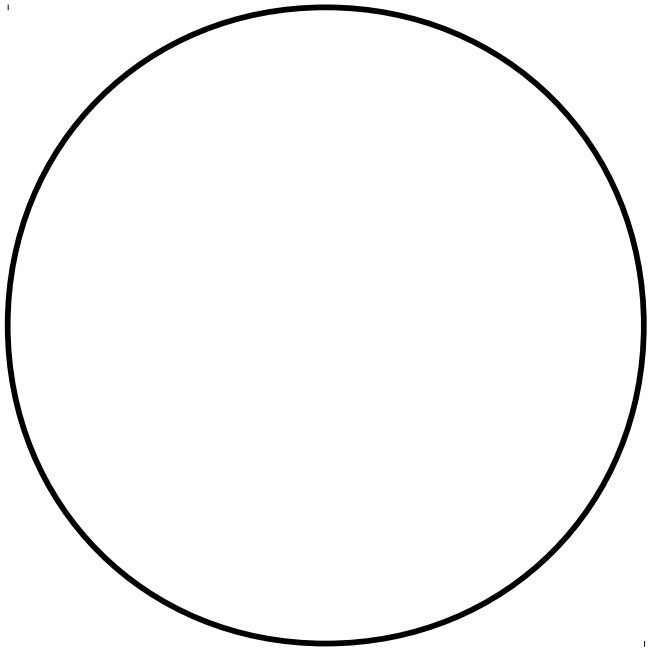

DIBUJA UN POLIGONO ESTRELLADO DE **12** PUNTAS

LAMINA **3**	**NOMBRE Y APELLIDOS:**	GRUPO **1º**
DEPARTAMENTO DE PLÁSTICA DEL IES " SUEL"	***Prof. Miguel Ángel***	**Nº DE LISTA:**