SUMA ESTOS ANGULOS DE MODO QUE EL SEGMENTO DIBUJADO SEA UNO DE SUS LADOS

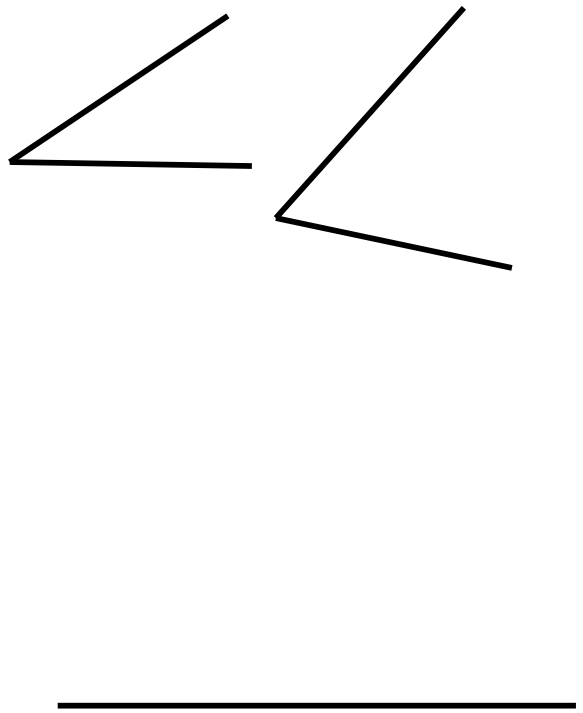

RESTA ESTOS ANGULOS DE MODO QUE EL SEGMENTO DIBUJADO SEA UNO DE SUS LADOS

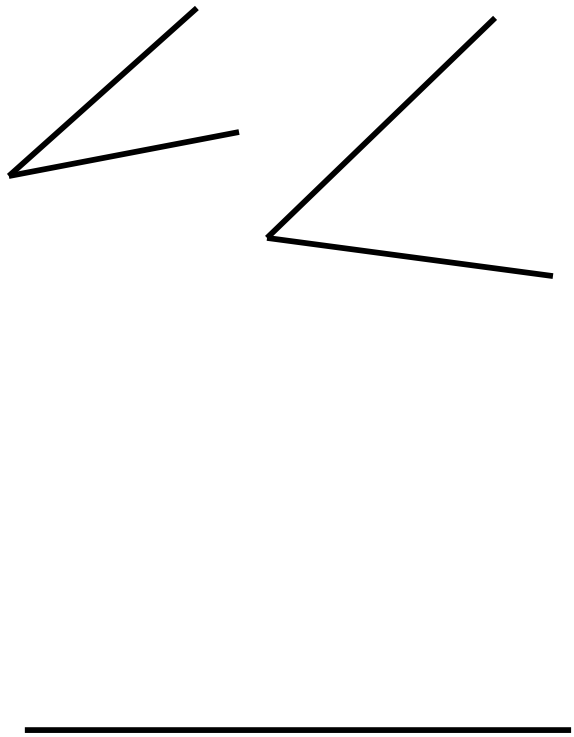

TRAZA LA BISECTRIZ DE ESTE ANGULO

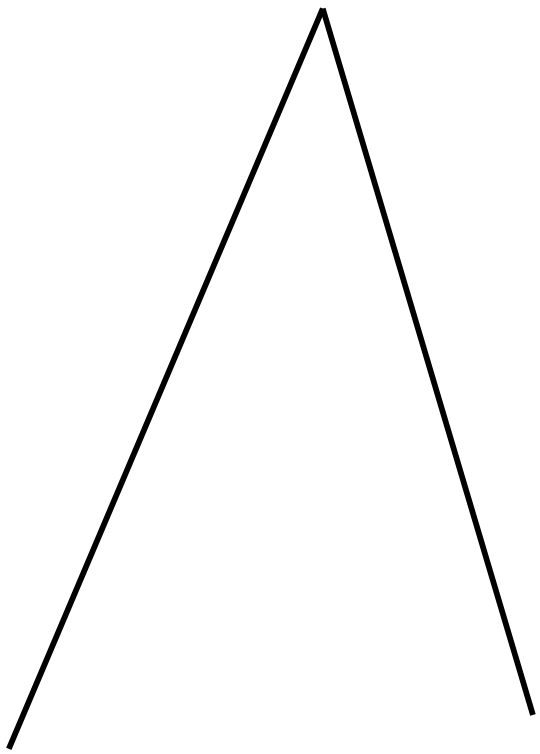

DIVIDE ESTE ANGULO EN TRES PARTES IGUALES

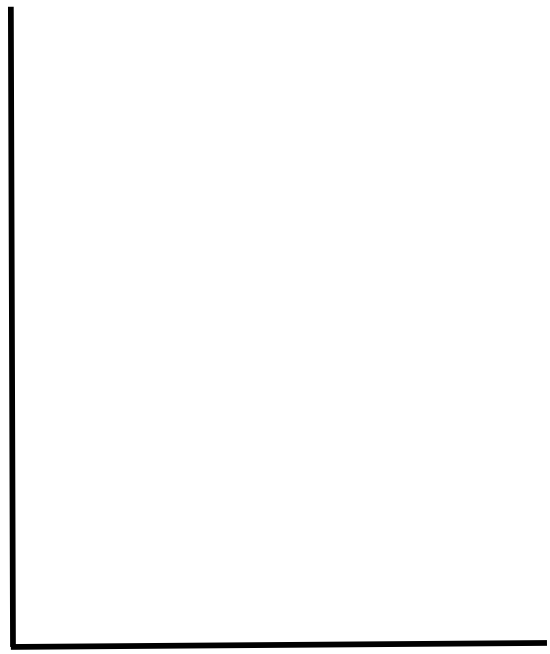

LAMINA **2**	**NOMBRE Y APELLIDOS:**	GRUPO **1º**
DEPARTAMENTO DE PLÁSTICA DEL IES " SUEL" ***Prof. Miguel Ángel***		**Nº DE LISTA:**